Методические рекомендации по написанию, оформлению и защите контрольной работы

Контрольная работа (c_work.html#3)
- Задача 1 (c_work.html#3.1)
- Задача 2 (c_work.html#3.2)

Контрольная работа

Задача 1

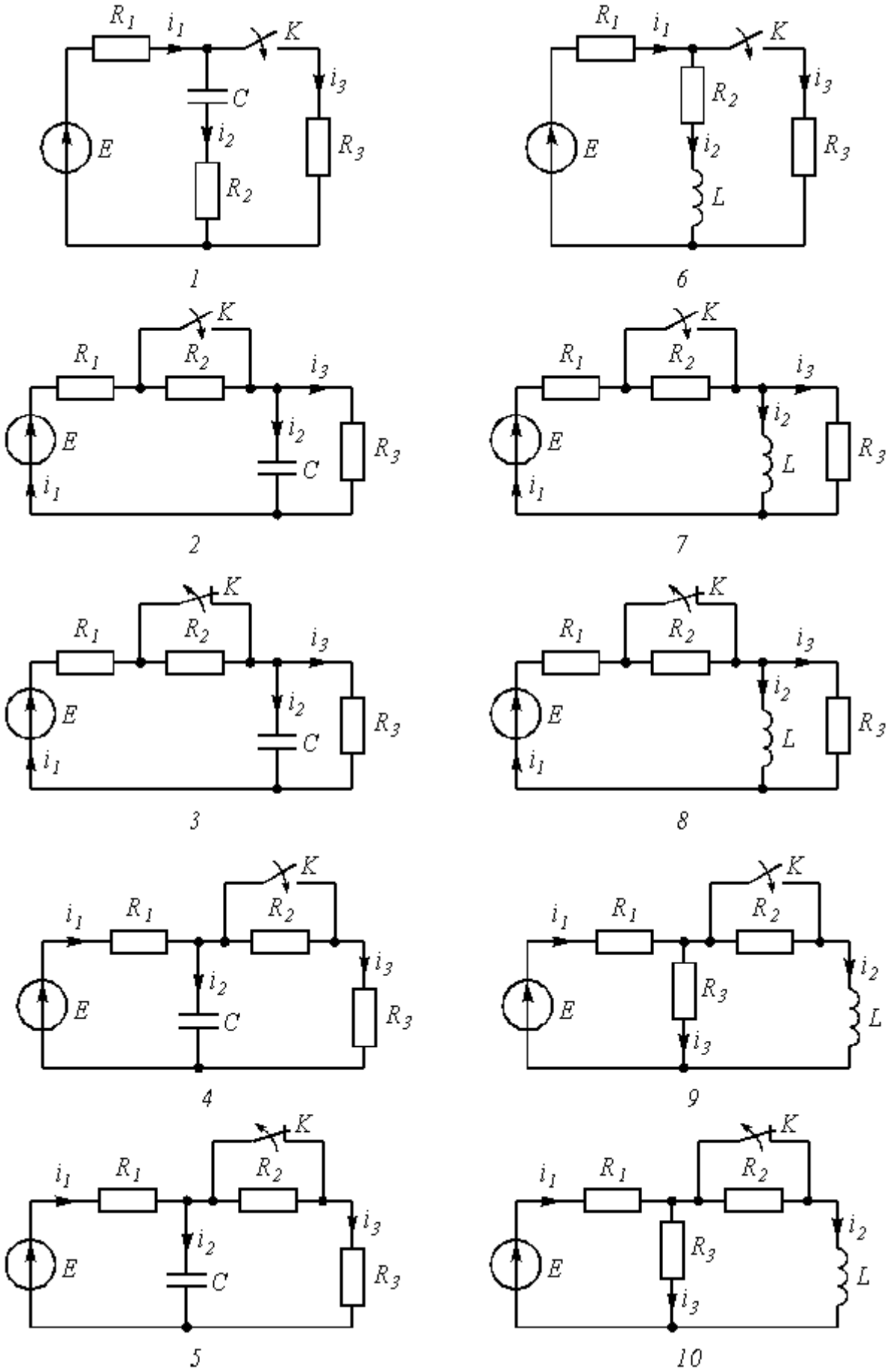

Рис. 1

Задача посвящена анализу переходного процесса в цепи первого порядка, содержащей резисторы, конденсатор или индуктивность. В момент времени *t* = 0 происходит переключение ключа *К*, в результате чего в цепи возникает переходной процесс.

1. Перерисуйте схему цепи (см. рис. 1) для Вашего варианта (таблица 1).

2. Выпишите числовые данные для Вашего варианта (таблица 2).

3. Рассчитайте все токи и напряжение на *C* или *L* в три момента времени *t*: 0_- , 0_+ , ¥.

4. Рассчитайте классическим методом переходный процесс в виде $u_C(t)$, $i_2(t)$, $i_3(t)$ в схемах 1 – 5, $i_2(t)$, $i_3(t)$, $u_L(t)$ в схемах 6 – 10. Проверьте правильность расчетов, выполненных в п. 4, путем сопоставления их с результатами расчетов в п. 3.

5. Постройте графики переходных токов и напряжения, рассчитанных в п. 4. Определите длительность переходного процесса, соответствующую переходу цепи в установившееся состояние с погрешностью 5%.

6. Рассчитайте ток i_2 операторным методом.

Таблица 1

Варианты	Номер схемы или задания
00 10 20 30 40 50 60 70 80 90	1
01 11 21 31 41 51 61 71 81 91	2
02 12 22 32 42 52 62 72 82 92	3
03 13 23 33 43 53 63 73 83 93	4
04 14 24 34 44 54 64 74 84 94	5
05 15 25 35 45 55 65 75 85 95	6
06 16 26 36 46 56 66 76 86 96	7
07 17 27 37 47 57 67 77 87 97	8
08 18 28 38 48 58 68 78 88 98	9
09 19 29 39 49 59 69 79 89 99	10

Таблица 2

Варианты	*C*, нф или *L*, мГн	R_1 , кОм	R_2 , кОм	R_3 , кОм	*E*, В
От 00 до 09	20	2	2	2	10
От 10 до 19	10	1	1	1	5
От 20 до 29	10	1	2	2	12
От 30 до 39	15	1	1	2	12
От 40 до 49	15	2	2	1	10
От 50 до 59	15	1	2	1	10
От 60 до 69	20	2	1	2	12
От 70 до 79	20	2	1	1	12
От 80 до 89	15	1	0,5	0,5	5
От 90 до 99	10	0,5	1	1	5

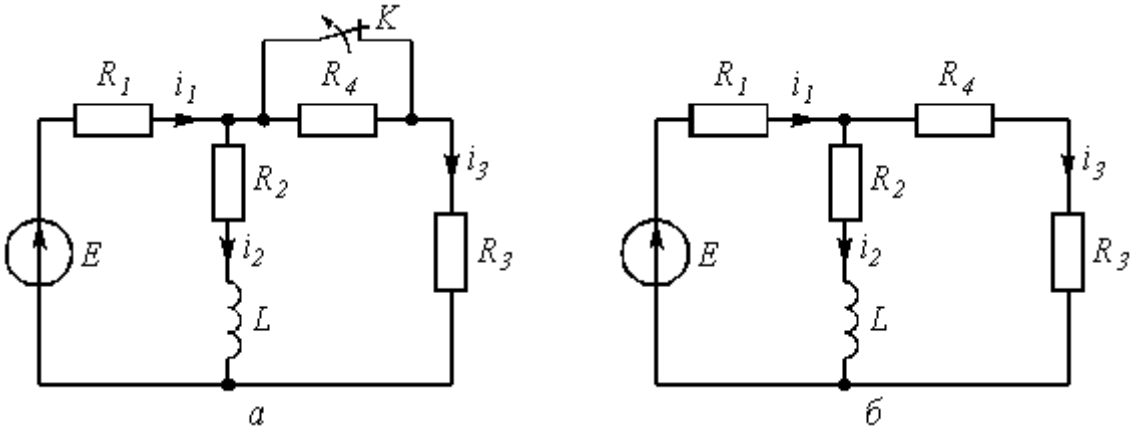

Рис 2

Типовая задача Т1

Цепь (рис. 2 *а*) содержит резисторы R_1 = 1 кОм, R_2 = 1,5 кОм, R_3 = 0,5 кОм, R_4 = 2,5 кОм, индуктивность L = 6,3 мГн и источник постоянного напряжения E = 9 В. В момент t = 0 происходит размыкание ключа *К* и в цепи возникает переходной процесс. Требуется: рассчитать основные характеристики процесса; получить выражения для токов $i_2(t)$, $i_3(t)$ и напряжения $u_L(t)$ классическим методов; построить графики указанных токов и напряжений; рассчитать ток $i_2(t)$ операторным методом.

Решение

1. Находим токи i_1, i_2, i_3 и напряжение u_L в три момента времени $t = 0_-$, 0_+ и ¥.

1.1. Момент $t = 0_-$. Он соответствует стационарному состоянию цепи до коммутации. В этом состоянии резистор R_4 закорочен ключом *К* и не влияет на работу цепи. Сама схема (рис. 2 *а*) представляет собой цепь, в которой $u_L(0_-) = 0$, поэтому она может быть рассчитана по следующим формулам:

$$i_1(0_-) = \frac{E}{R_1 + \dfrac{R_2 R_3}{R_2 + R_3}} = \frac{9}{\left(1 + \dfrac{1{,}5 \cdot 0{,}5}{1{,}5 + 0{,}5}\right) 10^3} = 6{,}5 \cdot 10^{-3} \text{ А} = 6{,}5 \text{ мА};$$

$$i_2(0_-) = i_1(0_-)\frac{R_3}{R_2 + R_3} = \frac{6{,}5 \cdot 10^{-3} \cdot 0{,}5 \cdot 10^3}{(1{,}5 + 0{,}5)\ 10^3} = 1{,}6 \text{ мА};$$

$$i_3(0_-) = i_1(0_-)\frac{R_2}{R_2 + R_3} = \frac{6{,}5 \cdot 10^{-3} \cdot 1{,}5 \cdot 10^3}{(1{,}5 + 0{,}5)\ 10^3} = 4{,}9 \text{ мА}.$$

1.2. Момент $t = 0_+$. Это первое мгновение после размыкания ключа. В соответствие с законом коммутации

$$i_2(0_+) = i_2(0_-) = 1{,}6 \quad \text{мА}. \qquad (3.1)$$

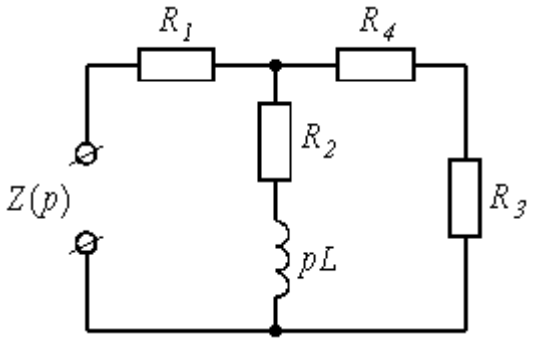

Рис. 3

Остальные величины находим путем составления и решения системы уравнений по законам Кирхгофа, описывающих электрическое состояние цепи в момент $t = 0_+$ (рис. 2 *б*):

$$\left.\begin{aligned} & i_1(0_+) - i_2(0_+) - i_3(0_+) = 0 \\ & R_1 \quad i_1(0_+) + R_2 \quad i_2(0_+) + u_L(0_+) = E \\ & (R_3 + R_4)\ i_3(0_+) + R_1 \quad i_1(0_+) = E \end{aligned}\right\}.$$

После числовых подстановок с учетом (3.1) получим:

$$\left.\begin{aligned} & i_1(0_+) - 1{,}6 \cdot 10^{-3} - i_3(0_+) = 0 \\ & 10^3 \quad i_1(0_+) + 1{,}5 \cdot 10^3 \cdot 1{,}6 \cdot 10^{-3} + u_L(0_+) = 9 \\ & (0{,}5 + 2{,}5)\ 10^3 i_3(0_+) + 10^3 \quad i_1(0_+) = 9 \end{aligned}\right\}.$$

Решая систему, находим:

$$i_1(0_+) = 3{,}45 \text{ мА},\ i_3(0_+) = 1{,}85 \text{ мА},\ u_L(0_+) = 3{,}15 \text{ В}. \qquad (3.2)$$

1.3. Момент *t* = ¥. Означает новое стационарное состояние цепи после окончания переходного процесса. Внешне схема цепи при *t* = ¥ соответствует рис. 2 *б*, причем $u_L(\infty) = 0$, а токи рассчитываются по формулам:

$$i_1(\infty) = \frac{E}{R_1 + \dfrac{R_2(R_3 + R_4)}{R_2 + R_3 + R_4}} = \frac{9}{\left[1 + \dfrac{1{,}5 \quad (0{,}5 + 2{,}5)}{1{,}5 + 0{,}5 + 2{,}5}\right] \ 10^3} = 4{,}5 \cdot 10^{-3} \text{ А} = 4{,}5 \text{ мА};$$

$$i_2(\infty) = i_1(\infty)\frac{R_3 + R_4}{R_2 + R_3 + R_4} = \frac{4{,}5 \cdot 10^{-3} \cdot (0{,}5 + 2{,}5) \quad 10^3}{(1{,}5 + 0{,}5 + 2{,}5) \quad 10^3} = 3 \text{ мА};$$

$$i_3(\infty) = i_1(\infty) - i_2(\infty) = 4{,}5 - 3 = 1{,}5 \text{ мА}.$$

2. Расчет токов $i_2(t)$, $i_3(t)$ и напряжения $u_L(t)$ после коммутации классическим методом.

Переходный процесс в цепях первого порядка (с одним реактивным элементом) описывается уравнением вида

$$f(t) = f_{пр} + f_{св}(t) = f_{пр} + A \quad e^{pt}, \qquad (3.3)$$

где $f_{пр} = f$ (¥) – принужденная составляющая искомой величины, равная ее значению при *t* = ¥; $f_{св}(t)$ – свободная составляющая; *A* – постоянная интегрирования; *p* – корень характеристического уравнения, определяющий в конечном итоге длительность

переходного процесса. Так как *p* является общей величиной для всех токов и напряжений в конкретной цепи, то расчет переходного процесса целесообразно начать с определения *p*.

2.1. Характеристическое уравнение для расчета *p* составляется по операторной схеме замещения, отражающей работу цепи после коммутации, и показанной на рис. 3.

$$Z(p) = R_1 + \frac{(R_2 + pL)(R_3 + R_4)}{R_2 + pL + R_3 + R_4}.$$

Принимая $Z(p) = 0$, получим характеристическое уравнение

$$pL + R_2 + \frac{R_1(R_3 + R_4)}{R_1 + R_3 + R_4} = 0.$$

Решение уравнения дает корень

$$p = -\frac{R_2 + \dfrac{R_1(R_3 + R_4)}{R_1 + R_3 + R_4}}{L} = -\frac{\left[1{,}5 + \dfrac{1\ (0{,}5 + 2{,}5)}{1 + 0{,}5 + 2{,}5}\right]\ 10^3}{6{,}3 \cdot 10^{-3}} = -357 \cdot 10^3. \qquad (3.4)$$

Величина

$$\tau = \frac{1}{|p|} = \frac{1}{357 \cdot 10^3} = 2{,}8 \cdot 10^{-6}\ \text{с} \ = \ 2{,}8\ \text{мкс} \qquad (3.5)$$

называется постоянной времени цепи.

2.2. Расчет $i_2(t)$.

В соответствии с (3.3) запишем:

$$i_2(t) = i_{2пр} + A_1 \quad e^{pt}.$$

Учтем, что $i_{2пр} = i_2(¥) = 3$ мА. Величину A_1 найдем из рассмотрения $i_2(0_+)$ с учетом независимого начального условия (3.1):

$$i_2(0_+) = 3 + A_1 \quad e^{p \cdot 0} = 1{,}6\ \text{мА}.$$

Откуда $A_1 = 1{,}6 - 3 = -1{,}4$. Тогда

$$i_2(t) = \left(3 - 1{,}4 \quad e^{-357 \cdot 10^3 t}\right)\ \text{мА}. \qquad (3.6)$$

2.3. Расчет $u_L(t)$.

Воспользуемся законом Ома для индуктивности

$$u_L(t) = L\frac{d\,i_2}{d\,t} = 6{,}3 \cdot 10^{-3}\,\frac{d}{d\,t}\left(3 - 1{,}4 \quad e^{-357 \cdot 10^3 t}\right) \cdot 10^{-3} = 3{,}15 \quad e^{-357 \cdot 10^3 t}. \qquad (3.7)$$

2.4. Расчет $i_3(t)$. Ведется аналогично расчету $i_2(t)$.

$$i_3(t) = i_{3пр} + A_2 \quad e^{pt} = 1{,}5 \ + \ A_2 \quad e^{pt}.$$

$i_3(0_+) = 1{,}5 + A_2 = 1{,}85$ мА; $A_2 = 0{,}35$.

$$i_3(t) = \left(1{,}5 + 0{,}35 \quad e^{-357 \cdot 10^3 t}\right) \text{ мА.} \qquad (3.8)$$

2.5. Проверка правильности расчетов производится путем анализа выражений (3.6), (3.7) и (3.8) в моменты времени *t* = 0 и ¥.

$i_2(0) = 1{,}6$ мА; $i_2(\infty) = 3$ мА.

$i_3(0) = 1{,}85$ мА; $i_3(\infty) = 1{,}5$ мА.

$u_L(0) = 3{,}15$ мА; $u_L(\infty) = 0$.

Полученные значения всех величин совпадают с результатами расчетов в п. 1.

3. Построение графиков переходного процесса.

Для построения графиков необходимо составить таблицу значений $i_2(t)$, $i_3(t)$, $u_L(t)$ в различные моменты времени (таблица 3).

Таблица 3

t	0	0,5 *t*	*t*	1,5 *t*	2 *t*	3 *t*	4 *t*
t, мкс	0	1,4	2,8	4,2	5,6	8,4	11,2
i_2 , мА	1,6	2,16	2,5	2,7	2,8	2,93	2,97
i_3 , мА	1,85	1,71	1,63	1,58	1,54	1,51	1,5
u_L , В	3,15	1,9	1,16	0,7	0,41	0,16	0,06

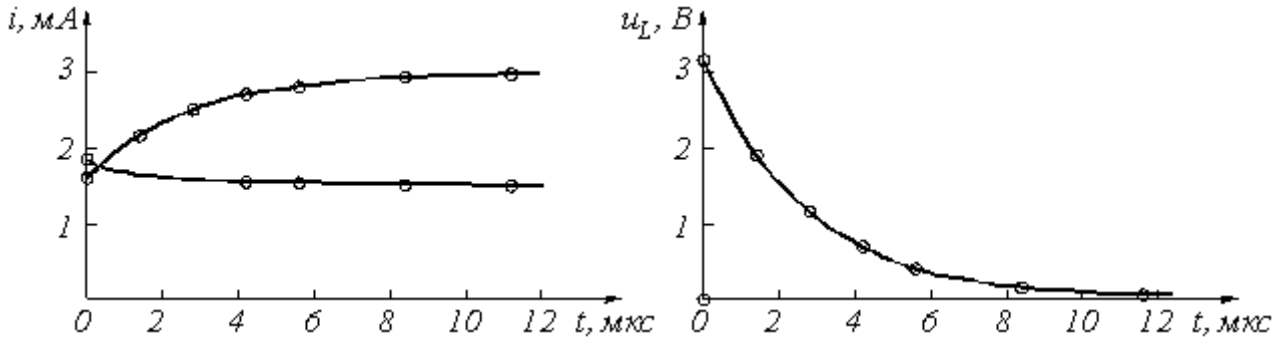

Рис. 4

Кривые $i_2(t)$ и $i_3(t)$ могут быть построены на одном графике. При выборе масштабных делений по осям графиков учитываются максимальные значения соответствующих величин. Для тока и напряжения целесообразно принять в 1 см по 1 мА и 1 В

соответственно. Масштаб по оси времени определяется длительностью переходного процесса. Известно, что экспоненциальные функции за время $t = 3t$ изменяется на 95% от своего максимального значения. Тогда можно принять, что переходный процесс в цепях первого порядка заканчивается через $3t$ с погрешностью 5%. Учитывая (3.5), получим для данной схемы $t_{пер.пр} = 3t = 8{,}4$ мкс. Для построения графика удобно принять масштаб по оси времени 2 мкс в 1 см.

4. Расчет тока $i_2(t)$ операторным методом.

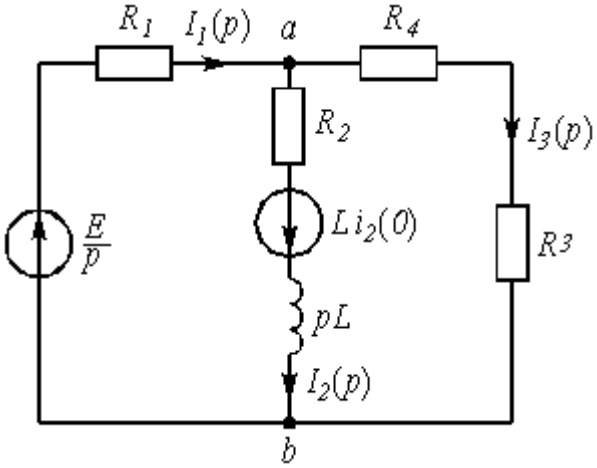

Рис. 5

Для состояния цепи при t ³ 0 (рис. 2) составляется операторная схема замещения, которая учитывает независимые начальные условия в виде дополнительных (расчетных) источников напряжения $Li_L(0)$ или $u_C(0)/p$. В данной задаче таким источником будет $Li_2(0)$ (рис. 5).

Используя закон Ома, в операторной форме, запишем

$$I_2(p) = \frac{U_{ab}(p) + L\,i_2(0)}{R_2 + pL}, \qquad (3.9)$$

где $U_{ab}(p)$ может быть найдено по методу узловых напряжений:

$$U_{ab}(p) = \frac{\dfrac{E}{p}\cdot\dfrac{1}{R_1} - L\,i_2(0)\left(\dfrac{1}{R_2 + pL}\right)}{\dfrac{1}{R_1} + \dfrac{1}{R_2 + pL} + \dfrac{1}{R_3 + R_4}}, \qquad (3.10)$$

Подставляя (3.10) в (3.9), получим

$$I_2(p) = \frac{E\,(R_3 + R_4) + \left[R_1(R_3 + R_4)\right]\,L\,i_2(0)\,p}{p\left[(R_2 + pL)\,(R_3 + R_4) + R_1(R_3 + R_4) + R_1(R_2 + pL)\right]}.$$

После числовых подстановок

$$I_2(p)=\frac{1{,}55\cdot10^{-3}p\ +\ 1{,}04\cdot10^{3}}{p\left(p+346\cdot10^{3}\right)}=\frac{F_1(p)}{pF_2(p)}.$$

Используя теорему разложения, найдем оригинал тока:

$$i_2(t)=\frac{F_1(0)}{F_2(0)}+\frac{F_1(p_1)}{p_1F_2'(p_1)}e^{p_1t}=\frac{1{,}04\cdot10^{3}}{346\cdot10^{3}}+$$
$$+\frac{1{,}55\cdot10^{-3}\left(-346\cdot10^{3}\right)+1{,}04\cdot10^{3}}{-346\cdot10^{3}}e^{-346\cdot10^{3}t}=$$
$$=\left(3-1{,}44\,e^{-346\cdot10^{3}t}\right)\text{мА},$$

которое совпадает с выражение (3.6), полученным классическим методом.

Задача 2

Задача посвящена временному и частотному (спектральному) методам расчета реакции цепей на сигналы произвольной формы. В качестве такого сигнала используется импульс прямоугольной формы (видеоимпульс).

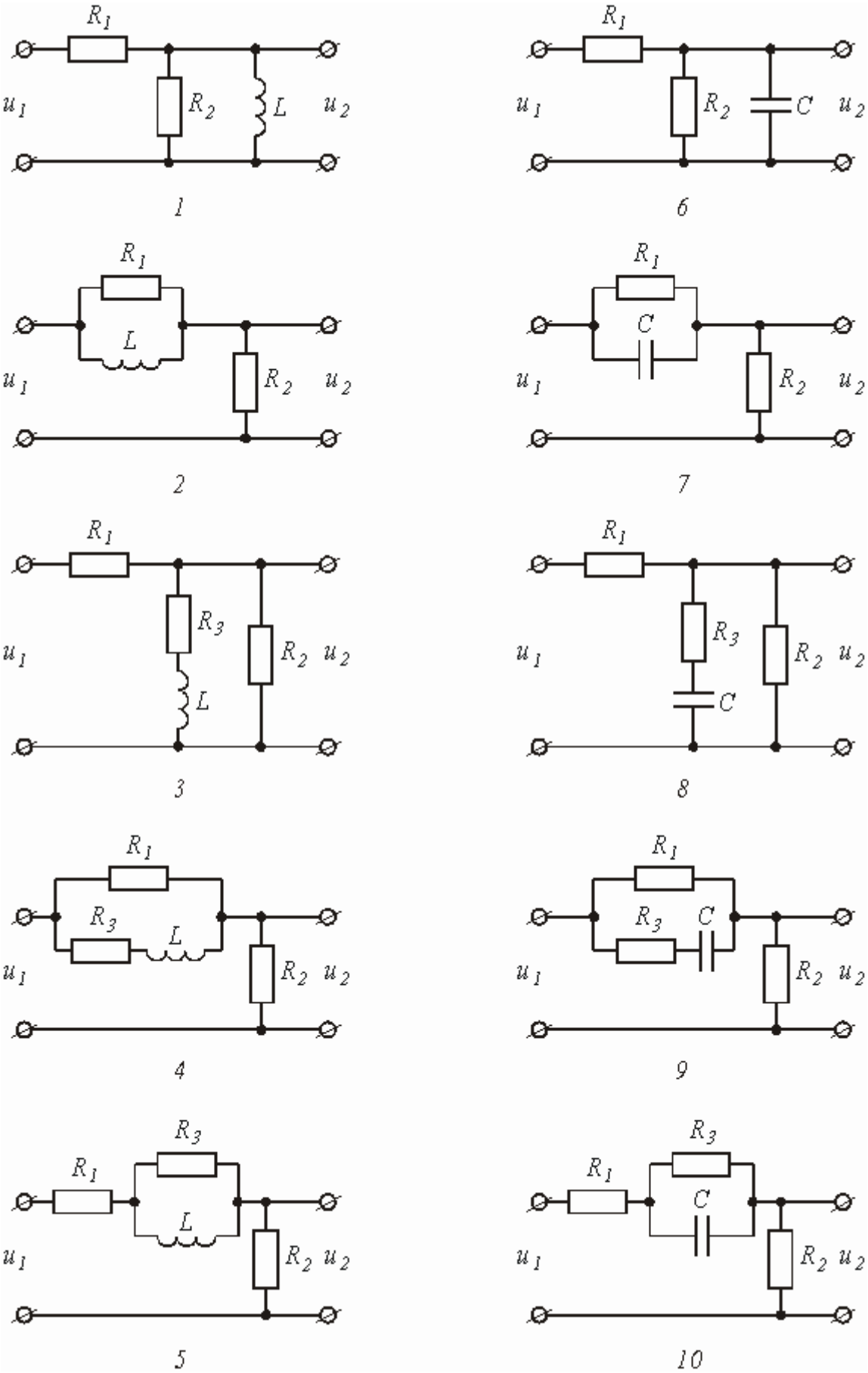

Рис.6

Электрические схемы цепей (рис. 6) содержат емкости *C* или индуктивности *L*, а также сопротивления *R*. Для всех вариантов $R_2=3R_1$. В схемах, где имеется сопротивление R_3, его величина $R_3=0{,}2R_1$. Во всех схемах входным напряжением $u_1(t)$ является прямоугольный импульс длительностью t_u и амплитудой U_1.

1. Перерисуйте схему Вашего варианта (см. табл. 1 и рис. 6). Выпишите исходные данные Вашего варианта (таблица 4).

Таблица 4

Варианты	С, пф или *L*, мкГн	R_1, кОм	t_u, нс	U_1, В

От 00 до 09	20	1	30	3
От 10 до 19	25	1	35	4
От 20 до 29	30	1	40	5
От 30 до 39	20	2	35	6
От 40 до 49	25	2	40	7
От 50 до 59	30	2	45	3
От 60 до 69	20	3	35	4
От 70 до 79	25	3	40	5
От 80 до 89	30	3	45	6
От 90 до 99	25	2,5	35	7

Временной метод расчета

2. Рассчитайте переходную $g_2(t)$ и импульсную $h_2(t)$ характеристики цепи по напряжению классическим или операторным методами (по выбору).

3. Рассчитайте реакцию цепи в виде выходного напряжений $u_2(t)$ используя:

- интеграл Дюамеля;
- интеграл наложения.

1. Постройте временные диаграммы входного и выходного напряжений.

Частотный метод расчета

5. Рассчитайте комплексные спектральные плотности входного $U_1(j\omega)$ и выходного $U_2(j\omega)$ сигналов.

6. Рассчитайте и постройте графики модулей $|U_1(j\omega)| = U_1(\omega)$, $|U_2(j\omega)| = = U_2(\omega)$ и модуля комплексной передаточной функции цепи $|H(j\omega)| = H(\omega)$, как функций от циклической частоты *f* в диапазоне частот 0 - $3/t_u$.

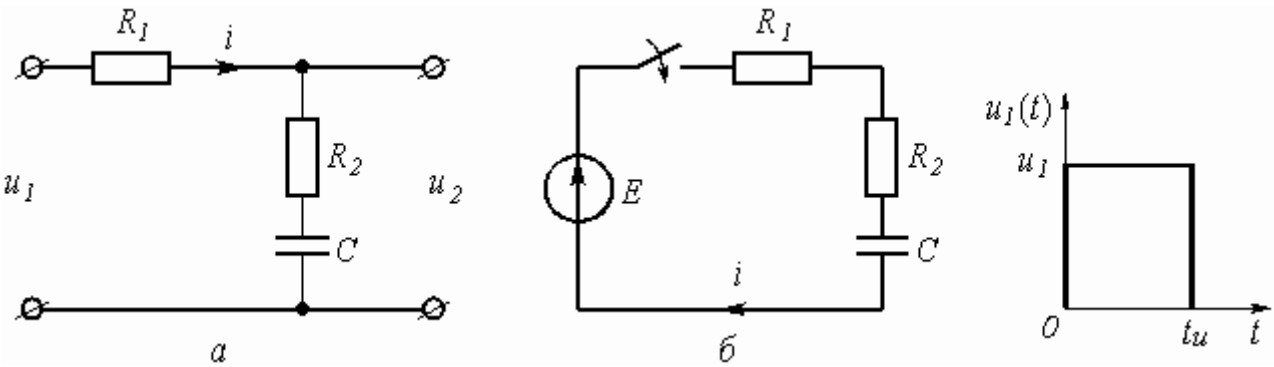

Рис.7

Типовая задача Т2

Схема цепи, приведенная на рис. 7 *а*, содержит емкость *C* = 10 пф и сопротивления R_1 = 1 кОм, $R_2 = 3R_1$ = 3 кОм. На входе цепи действует прямоугольный импульс (рис. 8) длительностью t_u = 60 нс и амплитудой U_1 = 4 В. Выполнить расчеты в соответствии с заданием к задаче 2.

Решение

1. Расчет переходной и импульсной характеристик классическим методом.

1.1. Переходная характеристика цепи рассчитывается, как переходной процесс в виде тока или напряжения, вызванный включением цепи с нулевыми начальными условиями на постоянное напряжение 1 В. В соответствие с этим составляется схема включения (рис. 7 *б*) *,* на которой *E* = 1 В. В задаче определяется переходная характеристика $g_2(t)$ по напряжению относительно выходного контура R_2C, поэтому можно записать, что:

$$g_2(t) = u_{R_2}(t) + u_C(t) = R_2 i(t) + u_C(t) = R_2 C \frac{du_C}{dt} + u_C(t), \quad (3.11)$$

Напряжение $R_2=3R_1$ в схеме на рис. 3.7 *б* может быть рассчитано с помощью общей формулы (3.3) расчета переходных процессов в схемах первого порядка:

$$u_C(t) = u_{C.пр} + Ae^{pt},$$

где $u_{C.пр} = u_C(\infty)$ = 1 В; *p* – корень характеристического уравнения, находится из операторного сопротивления схемы $Z(p) = R_1 + R_2 + 1/pC$, и равен $p = 1/(R_1 + R_2)C$; постоянная интегрирования находится из рассмотрения $u_C(t)$ при $t = 0_+$:

$u_C(0_+) = u_{C.пр} + A = 0$ (нулевое начальное условие).

Откуда $A = -u_{C.пр} = -1$. Окончательно

$$u_C(t) = 1 - 1e^{-\frac{t}{(R_1+R_2)C}} = 1 - e^{-\frac{t}{40\cdot 10^{-9}}},$$

где $\tau_1 = 40\cdot 10^{-9}\,C$ – постоянная времени цепи.

Подставляя $R_2=3R_1$ в (3.11), получим:

$$g_2(t) = R_2C\frac{d}{dt}\left(1 - e^{-\frac{t}{\tau_1}}\right) + 1 - e^{-\frac{t}{\tau_1}} = 1 - \frac{R_1}{R_1 + R_2}e^{-\frac{t}{\tau_1}} = \quad (3.12)$$

$$= 1 - 0{,}25e^{-\frac{t}{40\cdot 10^{-9}}}.$$

Обратить внимание, что $g_2(t)$ в (3.12) определяется только элементами цепи и не зависит ни от токов, ни от напряжений.

1.2 Импульсная характеристика цепи *h*(*t*) есть производная от переходной характеристики *h*(*t*) = *g¢* (*t*). Однако следует учесть, что, если переходная характеристика отлична от нуля при *t* = 0, т.е. имеет скачок при *t* = 0, то при дифференцировании появляется дополнительное слагаемое:

h(*t*) = g(0)d (*t*) + *g¢* (*t*).

В рассматриваемой задаче $g_2(0)$ = 0,75, поэтому

$$h_2(t) = 0{,}75\,\delta(t) + 6{,}25\cdot 10^6 e^{-\frac{t}{40\cdot 10^{-9}}}, \quad (3.13)$$

где d (*t*) – импульсная функция (функция Дирака).

2. Расчет выходного напряжения $u_2(t)$ временным методов.

2.1. Использование интеграла Дюамеля.

Из известных четырех формул интеграла Дюамеля наиболее общий характер имеет формула вида

$$u_2(t) = u_1(0)g_2(t) + \int_0^t u_1'(\tau)g_2(t-\tau)d\tau \quad (3.14)$$

в обозначениях величин и понятий, принятых в рассматриваемой задаче. Переменной интегрирования в (3.14) является t (не путать с постоянной времени τ_1).

Входное напряжение $u_1(t)$ имеет форму прямоугольного импульса (рис. 3.8), аналитическая запись которого может быть представлена как

$$u_1(t)=\begin{cases} U_1 & \text{при } 0 \le t \le t_u \\ 0 & \text{при } t \ge t_u. \end{cases} \quad (3.15)$$

Из (3.15) следует, что $u_1(0)=U_1$ и что производная $u_1'(t)$ = 0 или для переменной $\tau - u_1'(\tau)$ = 0.

Число участников интегрирования в (3.14) определяется числом участков в функции, описывающей входной сигнал, в которых она непрерывна и дифференцируема [1, с. 188]. Для функции (3.15) таких участков в виде интервалов времени два: $0 \le t < t_u$ и $t_u \le t < \infty$. Необходимость учета второго участка, когда $u_1(t)=0$, объясняется тем, что за время действия импульса в реактивных элементах цепи накапливается энергия электрического и магнитного полей, которая после окончания импульса постепенно убывает до нуля, создавая напряжение и токи в цепи. Анализ этих величин и проводится в интервале $t \ge t_u$.

Важнейшей характерной особенностью аппарата интеграла Дюамеля является то, что при записи реакции цепи на каждом новом интервале времени наличие скачкообразного изменения входного сигнала в начальный момент рассматриваемого интервала учитывается дополнительным слагаемым вида

$\Delta U g(t-t_к)$,

где D *U* – амплитуда скачка;

$t_к$ – момент действия скачка.

Учитывая сказанное, запишем выходное напряжение цепи в соответствие с (3.14) и (3.12):

для интервала времени $0 \le t < t_u$

$$u_2(t)=U_1 g_2(t)+\int_0^t 0 \cdot g_2(t-\tau)d\tau = 4\cdot\left(1-0{,}25\,e^{-25\cdot 10^6 t}\right)=4-e^{-25\cdot 10^6 t}. \quad (3.16)$$

для интервала времени $t_u \le t < \infty$

$$u_2(t)=U_1 g_2(t)+\int_0^{t_u} 0 \cdot g_2(t-\tau)d\tau - U_1 g_2(t-t_u)= \\ =4\cdot\left(1-0{,}25\,e^{-25\cdot 10^6 t}\right)-4\cdot\left(1-0{,}25\,e^{-25\cdot 10^6 (t-t_u)}\right)=3{,}48\,e^{-25\cdot 10^6 t}. \quad (3.17)$$

2.2. Использование интеграла наложения.

В отличие от интеграла Дюамеля в интеграле наложения не учитываются дополнительными слагаемыми скачки входного напряжения:

$$u_2(t)=\int_0^t U_1(\tau)\cdot h_2(t-\tau)d\tau$$, (3.18)

С учетом (3.13) реакция (3.18) заданной цепи на прямоугольный импульс будет равна:

для интервала времени $0 \le t < t_и$

$$u_2(t)=\int_0^t U_1\left[0{,}75\,\delta(\tau)+6{,}25\cdot 10^6 e^{-25\cdot 10^6(t-\tau)}\right]d\tau ,$$

Используя фильтрующее свойство импульсной d -функции [1. стр. 173], получим

$$u_2(t)=4\cdot 0{,}75+4\int_0^t 6{,}25\cdot 10^6 e^{-25\cdot 10^6(t-\tau)}d\tau=4-e^{-25\cdot 10^6 t},$$

Для интервала времени $t_и \le t < \infty$

$$u_2(t)=\int_0^{t_и} U_1\left[0{,}75\,\delta(\tau)+6{,}25\cdot 10^6 e^{-25\cdot 10^6(t-\tau)}\right]d\tau+$$

$$+\int_{t_и}^t\left[(0-U_1)0{,}75\,\delta(\tau-t_и)+0\cdot 6{,}25\cdot 10^6 e^{-25\cdot 10^6(t-\tau)}\right]d\tau=$$

$$=4\cdot 0{,}75+\left(e^{25\cdot 10^6 t_и}-1\right)e^{-25\cdot 10^6 t}-4\cdot 0{,}75=3{,}48e^{-25\cdot 10^6 t}.$$

Сравнение результатов расчетов напряжения $u_2(t)$ с использованием интегралов наложения и Дюамеля показывает, что они совпадают между собой.

3.

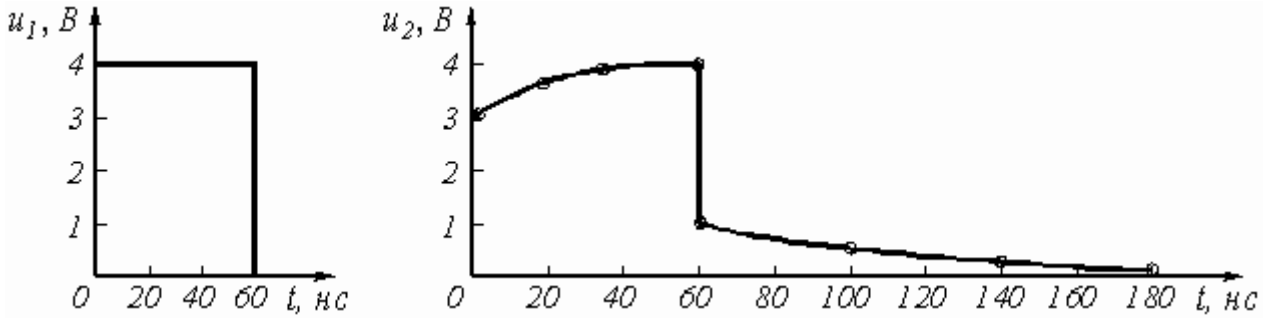

Рис.8

Построение временной диаграммы входного и выходного напряжений.

Диаграмма выходного напряжения строится с использованием формул (3.16) и (3.17) путем подстановки в них соответствующих моментов времени. Результаты расчетов сводятся в таблицу 5.

Таблица 5

Время,	0	$0{,}3t_и$	$0{,}6t_и$	$t_{и-}$	$t_{и+}$	$t_и+\tau_1$	$t_и+2\tau_1$	$t_и+3\tau_1$
нс	0	18	36	60	60	100	140	180
u_1, В	4	4	4	4	0	0	0	0
u_2, В	3	3,4	3,6	3,8	0,8	0,28	0,03	0,01

Из таблицы 5 видно, что $u_2(t)$ в момент $t = t_u$ рассчитывается дважды: при $t_{u\_}$ по формуле (3.16), а при t_{u_+} по формуле (3.17). Именно при такой методике можно определить будет ли скачкообразное изменение в форме выходного сигнала в момент изменения функции, описывающей входной сигнал, как это и показано в рассматриваемом примере.

Выбор расчетных точек в интервале $t > t_u$ определяется временем затухающего переходного процесса, которое зависит от постоянной времени цепи, равной $\tau_1 = (R_1 + R_2)C = (1+3)10^3 \cdot 10^{-11}$ = 40 нс.

Временные диаграммы входного и выходного напряжений показаны на рис. 9.

4. Расчет комплексной спектральной плотности входного $U_1(j\omega)$ и выходного $U_2(j\omega)$ сигналов.

Для расчета комплексной спектральной плотности непериодического сигнала *f*(*t*) произвольной формы используется прямое преобразование Фурье:

$$F(j\omega) = \int_{-\infty}^{\infty} f(t) e^{-j\omega t}\, dt .$$

Для заданного входного сигнала (3.15) преобразование Фурье дает выражение

$$U_1(j\omega) = \int_0^{t_u} U_1\, e^{-j\omega t}\, dt = \frac{U_1}{j\omega}\left(1 - e^{-j\omega t_u}\right),$$

которое после преобразований (в контрольной работе показать эти преобразования) принимает более удобную форму

$$U_1(j\omega) = \frac{2U_1}{\omega} \sin\frac{\omega t_u}{2} e^{-j\frac{\omega t_u}{2}} = U_1 t_u \frac{\sin\frac{\omega t_u}{2}}{\frac{\omega t_u}{2}} e^{-j\frac{\omega t_u}{2}} . \quad (3.19)$$

Комплексная спектральная плотность выходного сигнала находится по формуле

$U_2(j\omega) = H(j\omega) \cdot U_1(j\omega)$, (3.20)

где $H(j\omega)$ – комплексная передаточная функция цепи по напряжению. Функция $H(j\omega)$ находится как отношение комплексного значения гармонического напряжения $\underline{U}_2$ на выходе цепи к комплексному значения гармонического напряжения $\underline{U}_1$ той же частоты, приложенному ко входу цепи:

$$H(j\omega)=\underline{U}_2/\underline{U}_1 .$$

Для схемы, приведенной на рис. 7 *а* легко получить:

$$\underline{U}_2=\left(R_2-j\frac{1}{\omega C}\right)\underline{I}=\left(R_2-j\frac{1}{\omega C}\right)\frac{\underline{U}_1}{R_1+R_2-j\frac{1}{\omega C}} .$$

Тогда

$$H(j\omega)=\frac{R_2-j\frac{1}{\omega C}}{R_1+R_2-j\frac{1}{\omega C}}=\frac{1+j\omega R_2C}{1+j\omega(R_1+R_2)C} . \quad (3.21)$$

Анализ (3.21) позволяет сделать вывод, что комплексная передаточная функция цепи по напряжению определяется только элементами цепи и является безразмерной величиной.

Используя (3.19) и (3.21), находим по (3.20) спектральную плотность выходного сигнала:

$$U_2(j\omega)=\frac{2U_1(1+j\omega R_2C)}{\omega[1+j\omega(R_1+R_2)C]}\sin\frac{\omega t_u}{2}e^{-j\frac{\omega t_u}{2}} . \quad (3.22)$$

5.

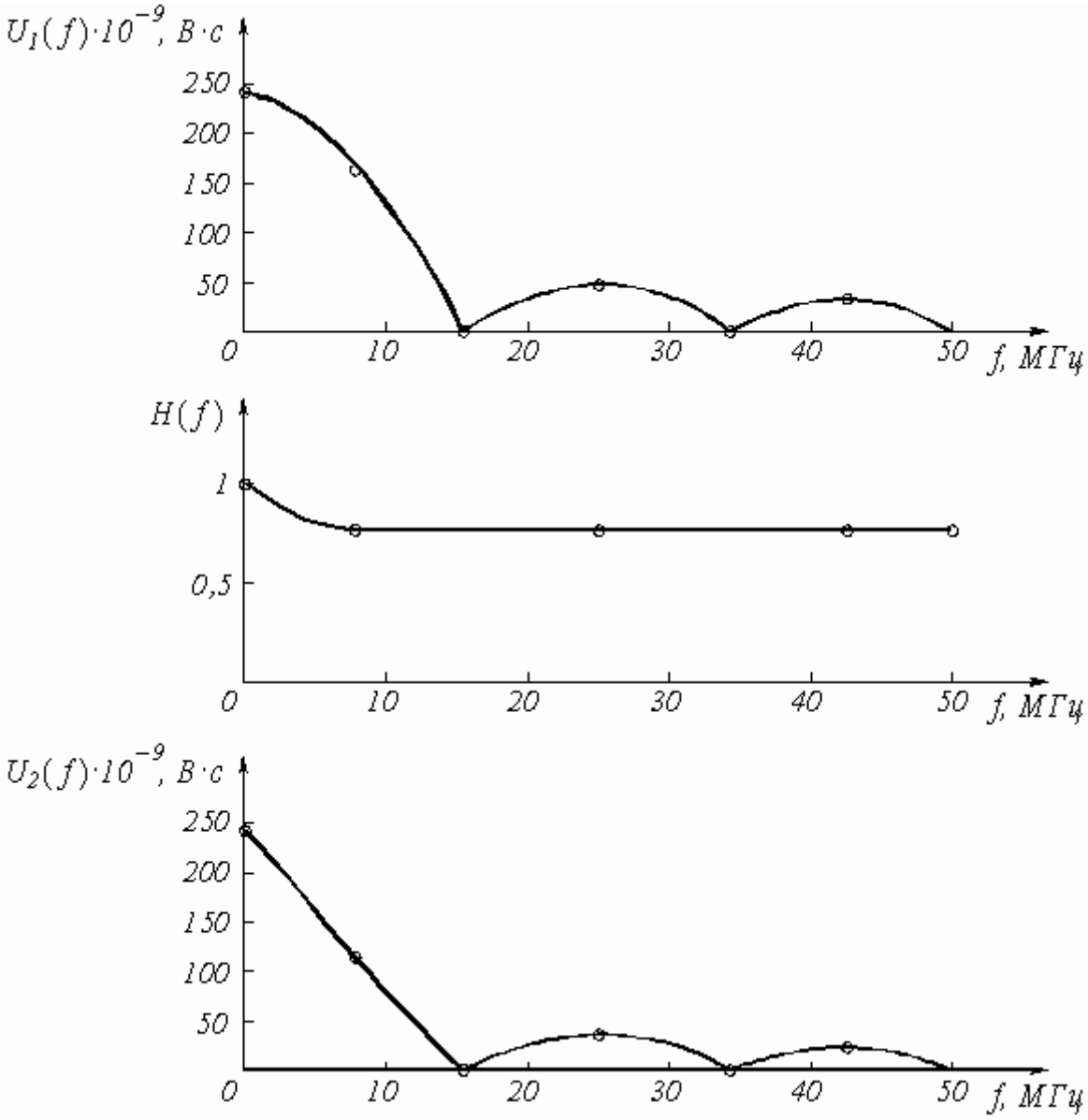

Рис.10

Расчет графиков модулей $|U_1(j\omega)|$, $|H(j\omega)|$ и $|U_2(j\omega)|$.

Из выражений (3.19), (3.21) и (3.22) легко получить модули: спектральной плотности входного напряжения

$$U_1(\omega)=|U_1(j\omega)|=\frac{2U_1}{\omega}\left|\sin\frac{\omega t_u}{2}\right| ; \quad (3.23)$$

комплексной передаточной функции (амплитудно-частотная характеристика цепи)

$$H(\omega)=|H(j\omega)|=\sqrt{\frac{1+(\omega R_2C)^2}{1+\omega^2(R_1+R_2)^2C^2}} ; \quad (3.24)$$

спектральной плотности выходного напряжения

$$U_2(\omega)=|U_2(j\omega)|=\frac{2U_1}{\omega}\sin\frac{\omega t_u}{2}\sqrt{\frac{1+(\omega R_2C)^2}{1+\omega^2(R_1+R_2)^2C^2}} . \quad (3.25)$$

Для построения графиков полученных функций необходимо выбрать расчетные точки по частоте. Учтем, что спектральная плотность одиночного прямоугольного импульса измеряется в вольт × секундах [В × с] и что она обращается в ноль на частотах $f = 1/t_и$, $2/t_и$, $3/t_и$ и т.д. Поэтому дополнительно выбираются промежуточные точки между этими частотами. Максимальная частота в соответствие с заданием равна 3/60 × 10^{-9} = 50 × 10^6 Гц = 50 МГц. Результаты расчетов по (3.23) ¸ (3.25) сводим в таблицу 6.

Таблица 6

f, МГц	$\omega\cdot 10^6$, рад/с	$U_1(\omega)\cdot 10^{-9}$, В × с	$H(\omega)$	$U_2(\omega)\cdot 10^{-9}$, В × с

0	0	240	1	240
8,3	52,1	153	0,75	115
16,6	104,2	0	0,75	0
24,9	157	51	0,75	38
33,3	209	0	0,75	0
41,6	261	31	0,75	23
50	314	0	0,75	0

По данным таблицы 6 строим графики (рис. 10).